Определи возраст каждого ребенка

	2	3	5
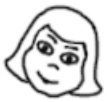 Катя			
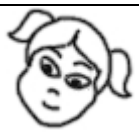 Мая			
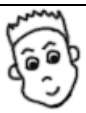 Антон			

1.Антон 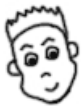 старше чем Мая 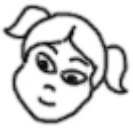 и Катя 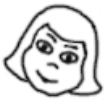

2. Мая 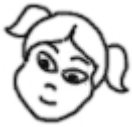 старше Кати. 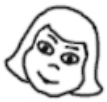