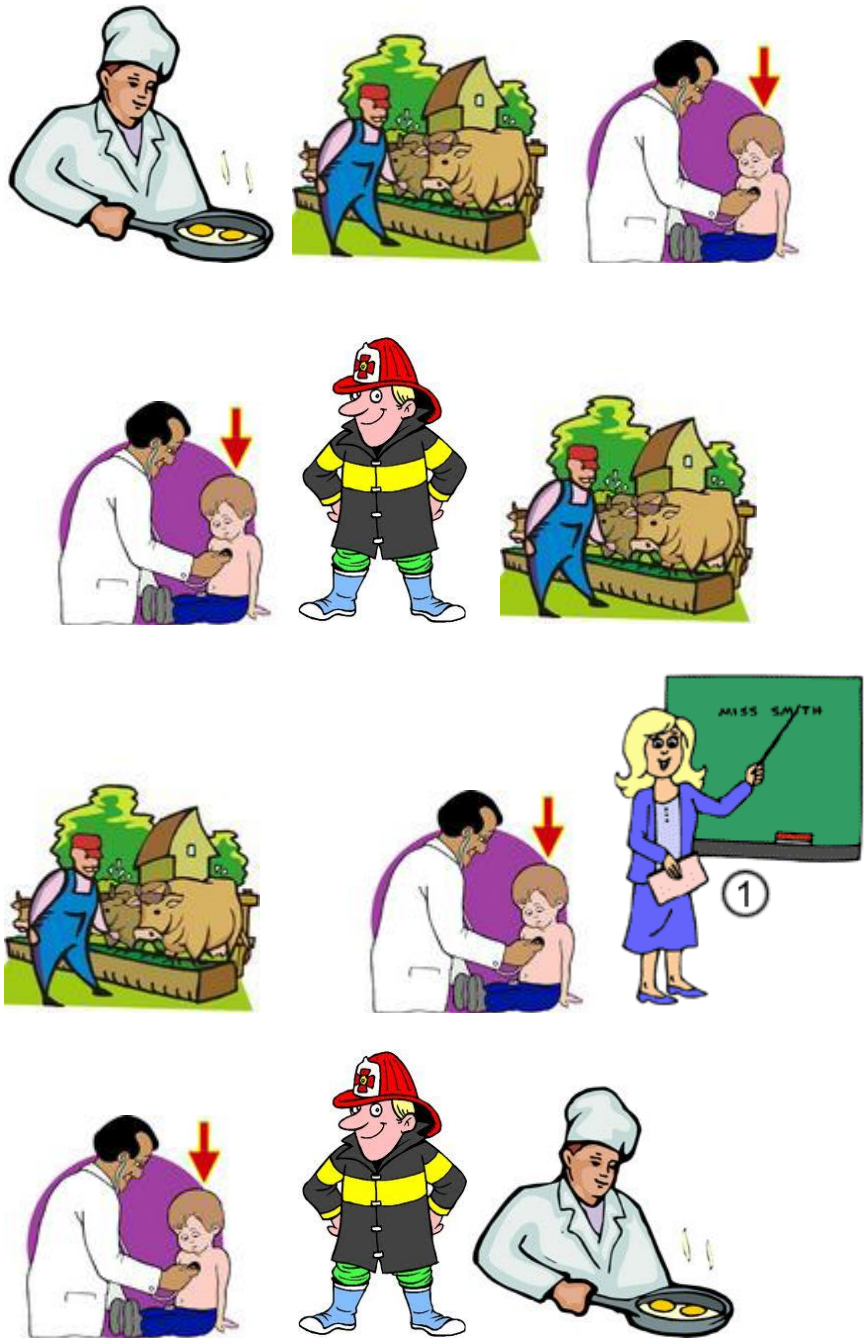


Подчеркни ряд в котором учитель находится справа от врача, а врач справа от фермера.

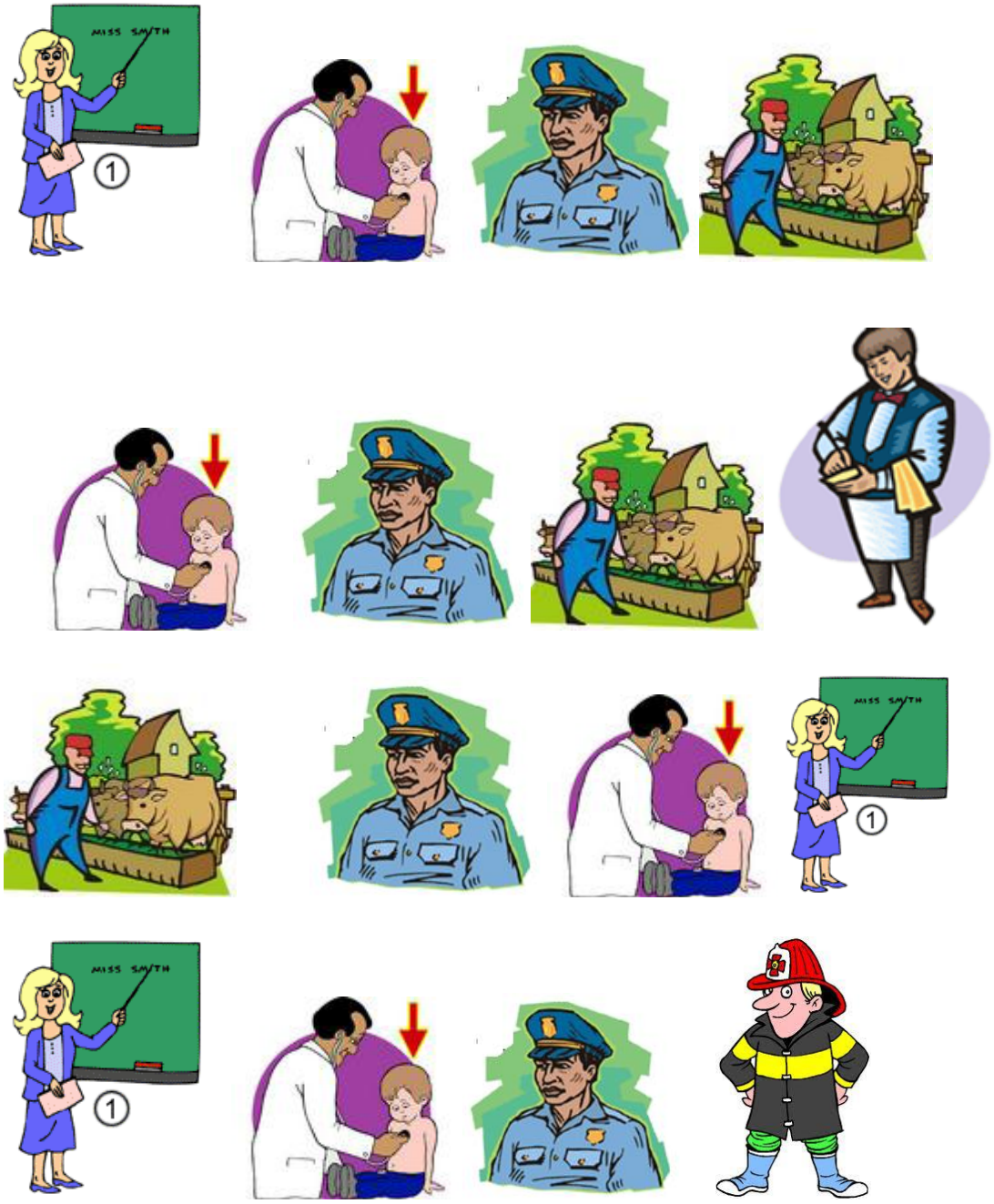

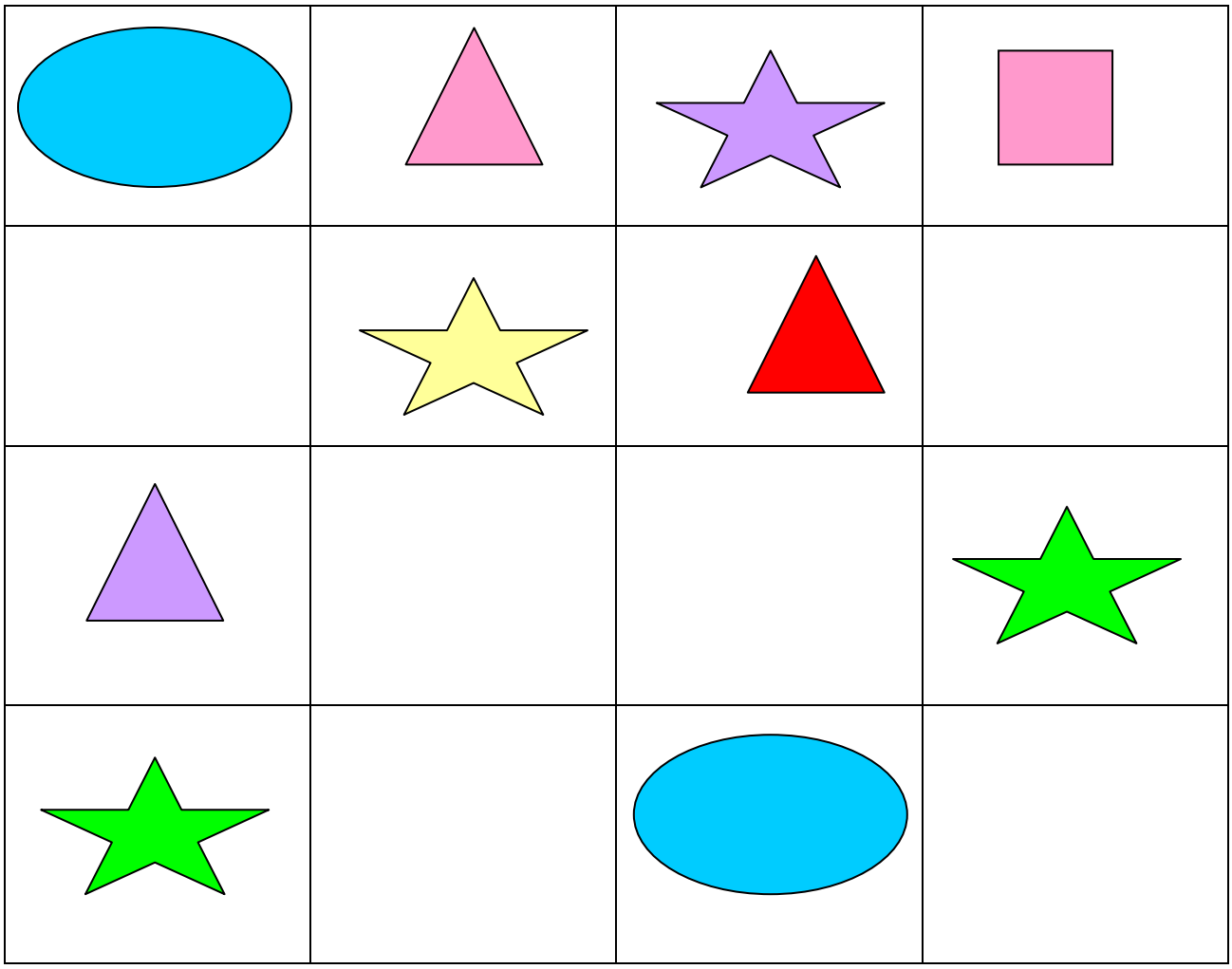

Подчеркни ряд в котором полицейский находится между фермером и доктором, а учитель – справа от врача.

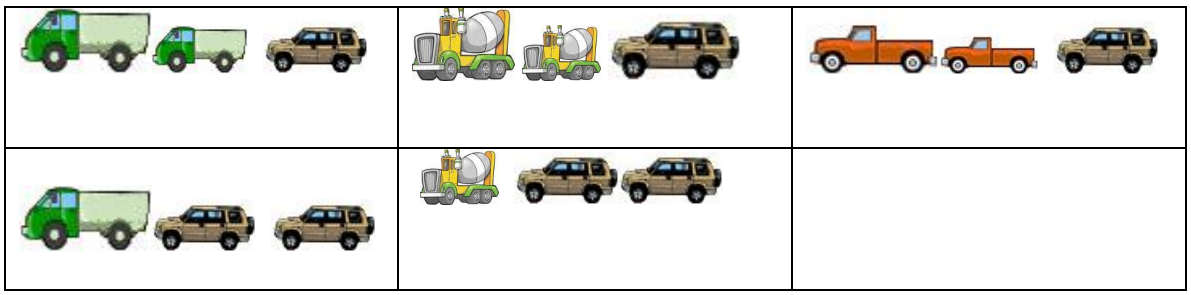

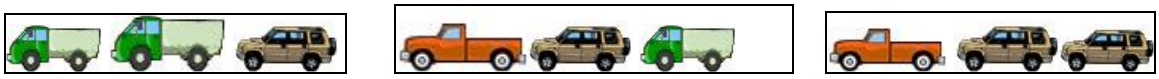

Вставь фигуры в пропущенные места так,чтобы в каждом ряду были овал, звездочка, треугольник и квадрат.

В трех прямоугольниках машины менябтся местами по какому-то правилу. Какая группа машин должна быть в пустом прямоугольнике?

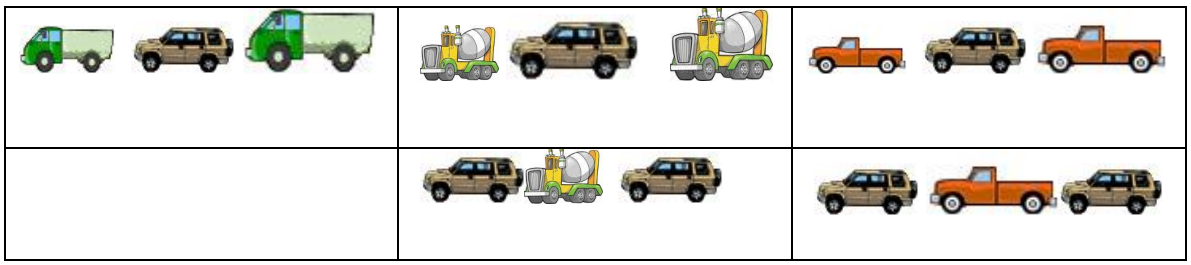

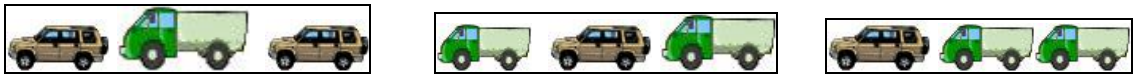

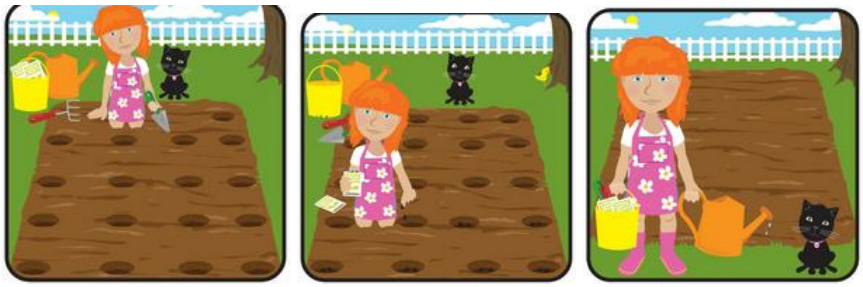

Закрась круг под картмнкой, которой закончится рассказ о деаочке.

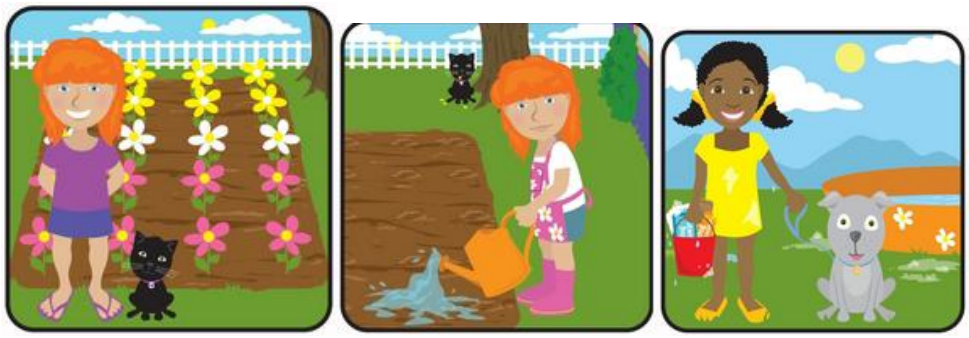

○ ○ ○

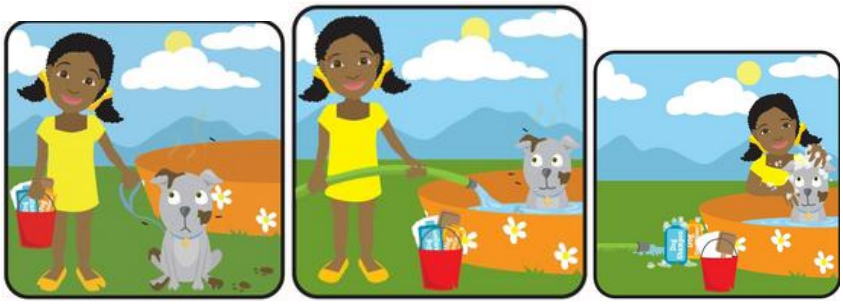

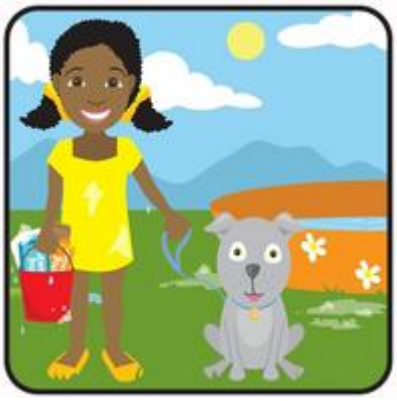

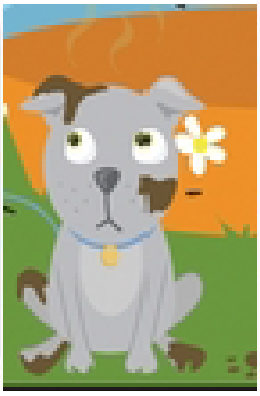

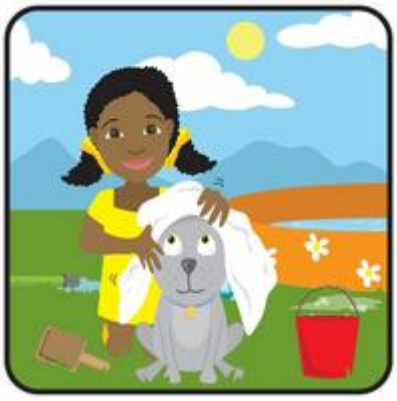

○ ○ ○